＜問題11＞　左端の絵を鏡にうつすと、どうなりますか？右から選んで、○をつけましょう。

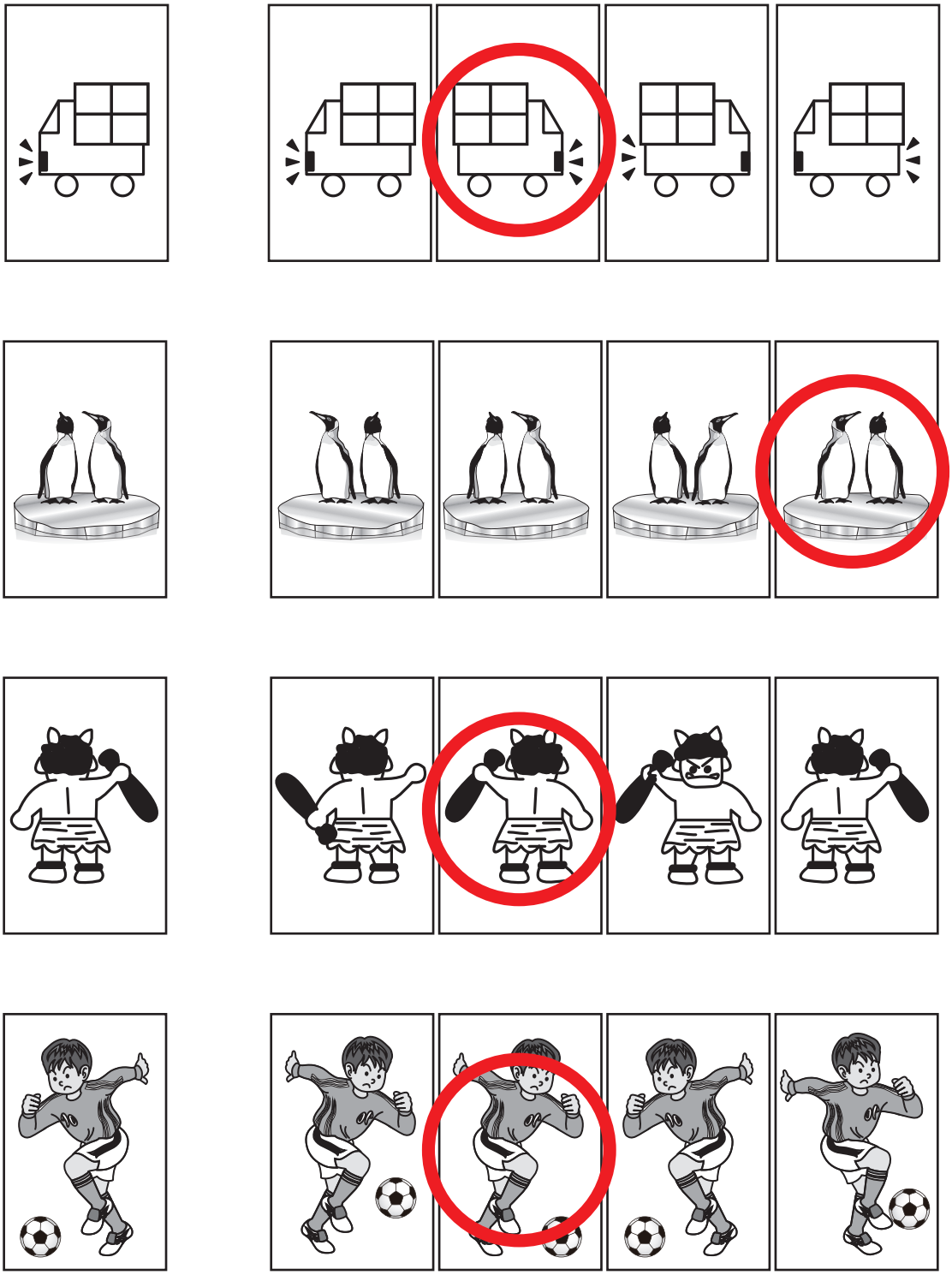

＜問題21＞　左端の絵を鏡にうつすと、どうなりますか？右から選んで、〇をつけましょう。

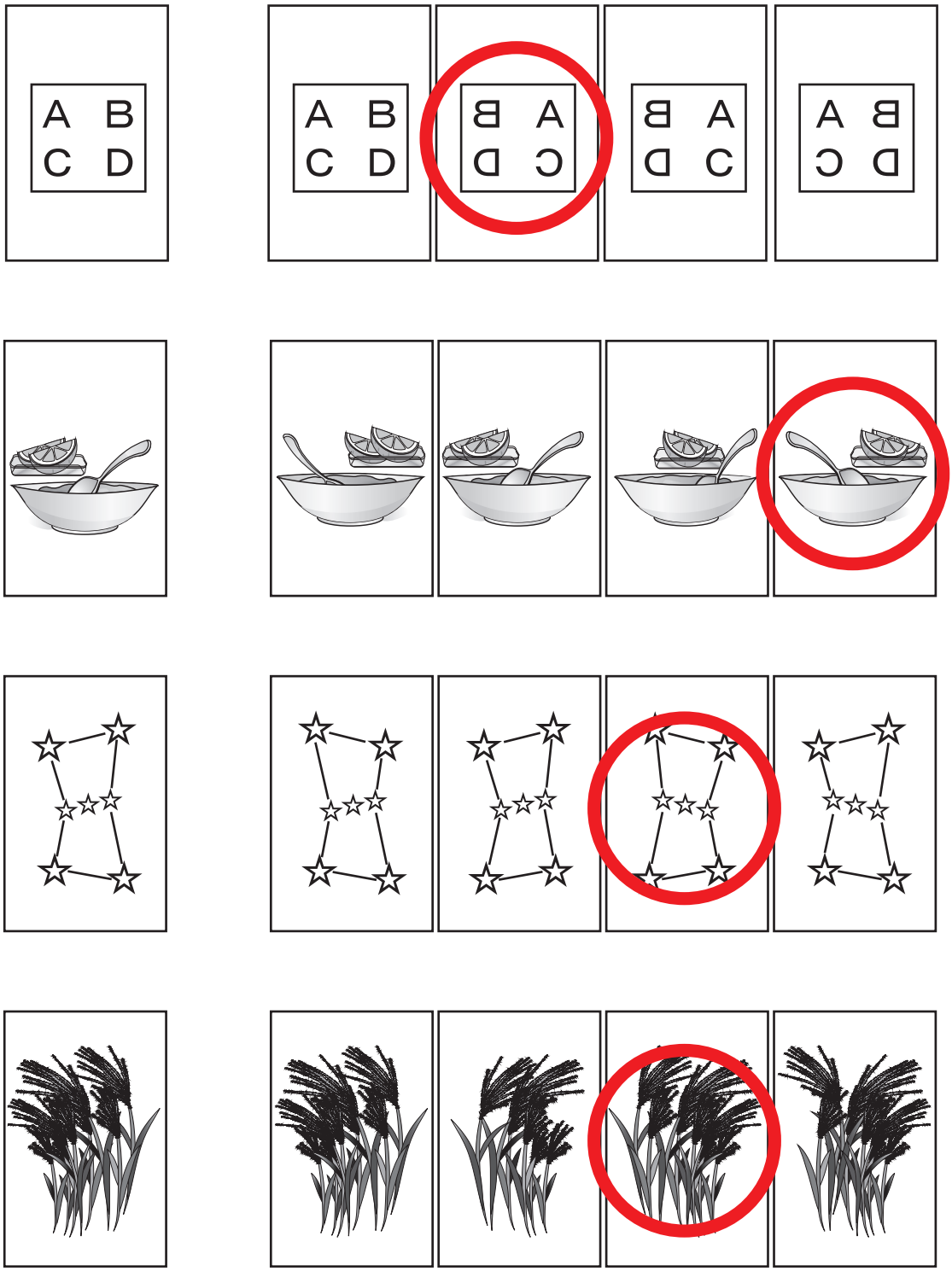