＜例題１＞　左の絵の数だけ、右の箱に〇をかきましょう。

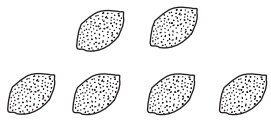	〇	〇	〇	〇	〇	〇

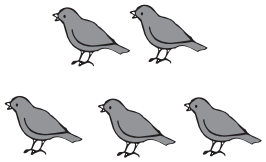	〇	〇	〇	〇	〇	

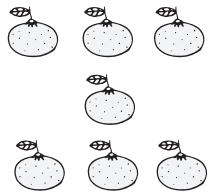	〇	〇	〇	〇	〇	〇
	〇					

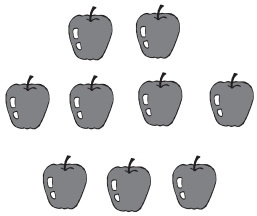	〇	〇	〇	〇	〇	〇
	〇	〇	〇			

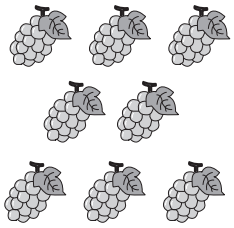	〇	〇	〇	〇	〇	〇
	〇	〇				

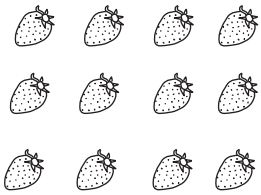	〇	〇	〇	〇	〇	〇
	〇	〇	〇	〇	〇	〇

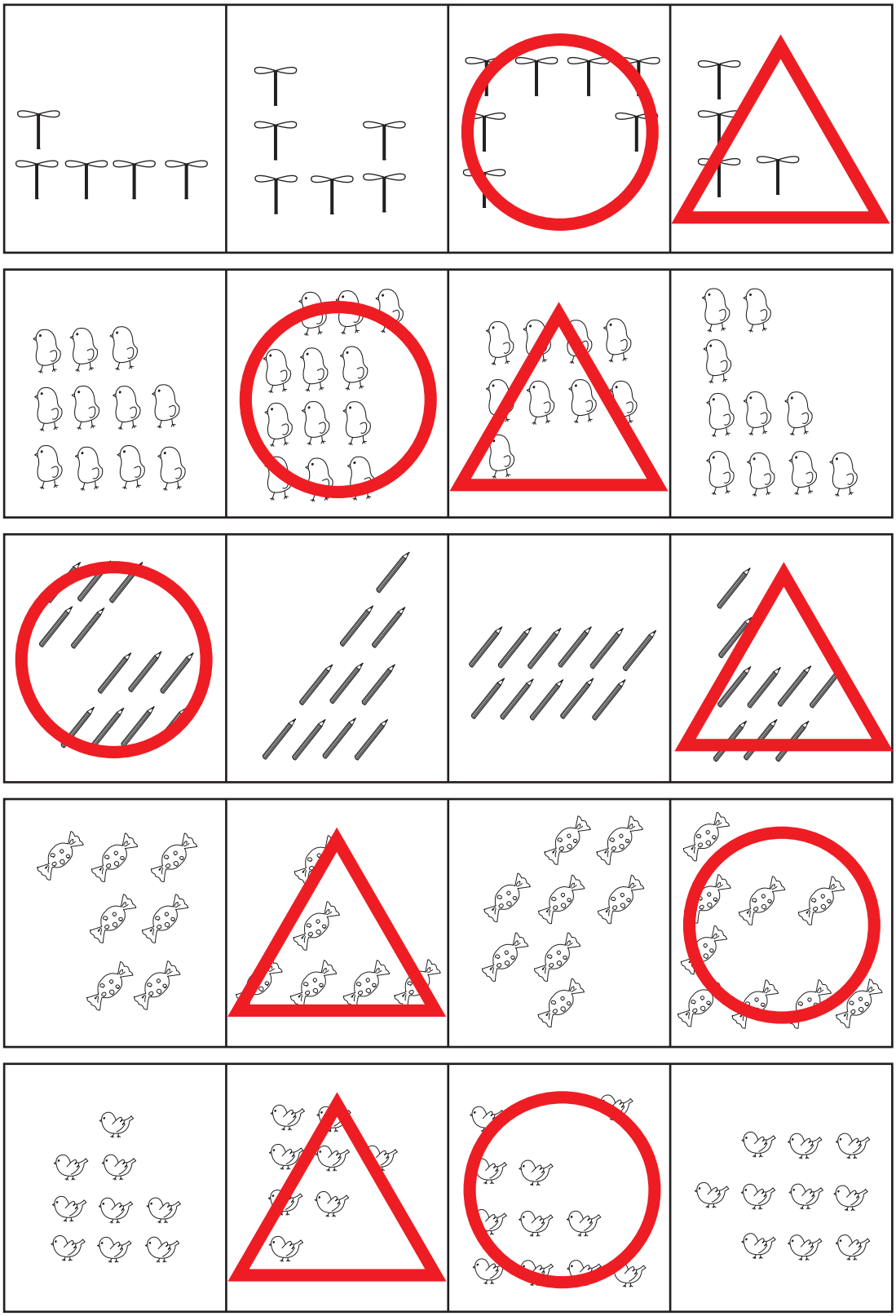

＜例題３＞の類題②　一番数の多いものに〇を、一番数の少ないものに△をつけましょう。