例題 1

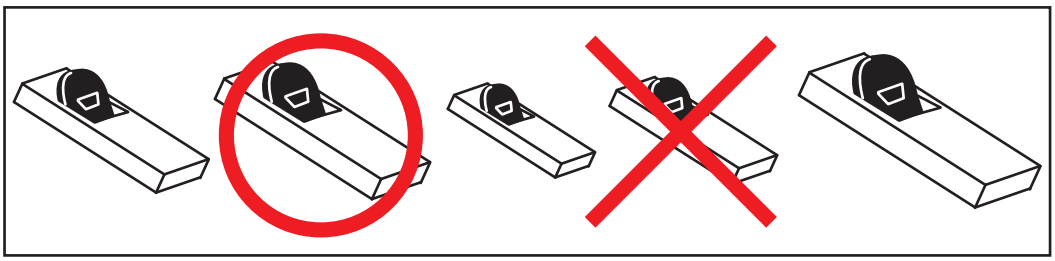

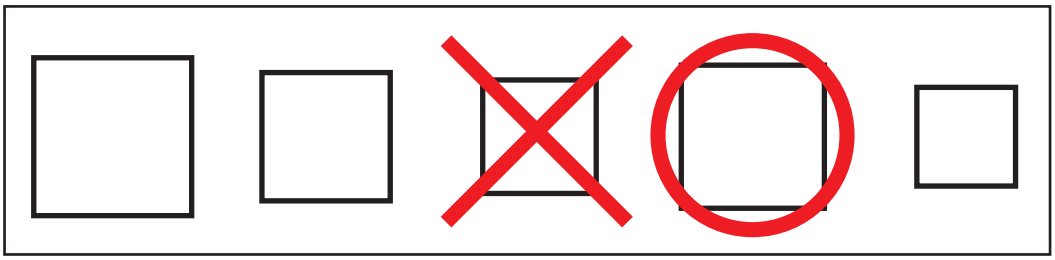

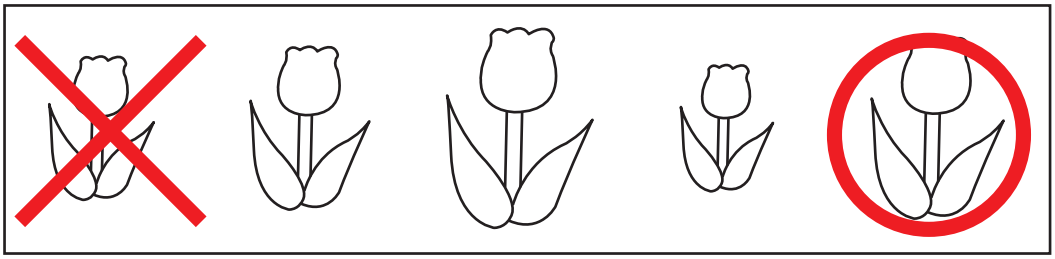

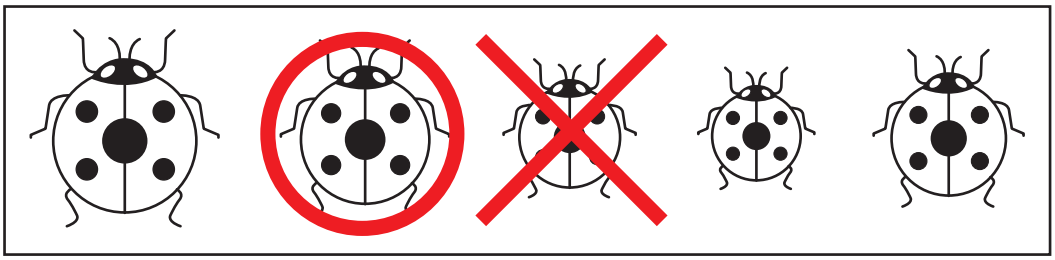

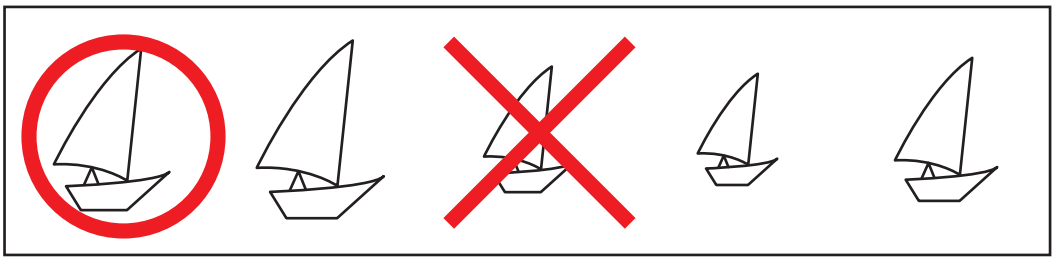

２ばんめに大きいものに○、２ばんめに小さいものに×をつけなさい。

（例題３）の類題　２

やくそくにしたがって、数字を書きましょう。

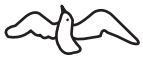	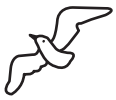	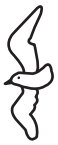	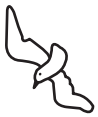
4	2	5	3

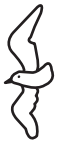	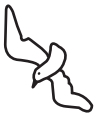	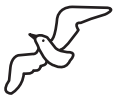	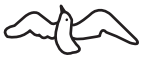	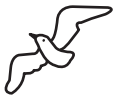	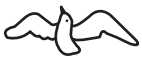	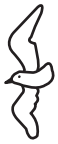
5	3	2	4	2	4	5
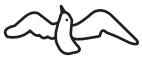	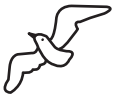	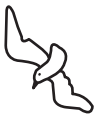	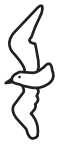	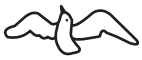	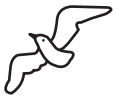	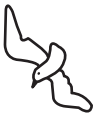
4	2	3	5	4	2	3
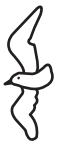	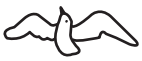	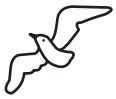	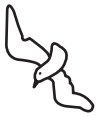	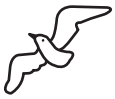	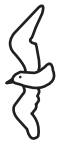	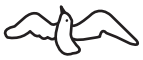
5	4	2	3	2	5	4
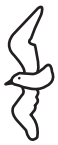	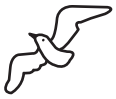	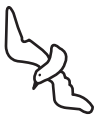	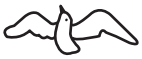	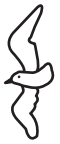	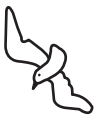	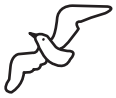
5	2	3	4	5	3	2
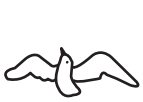	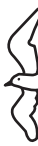	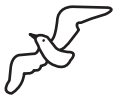	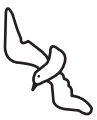	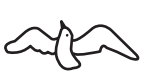	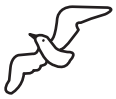	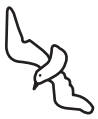
4	5	2	3	4	2	3